令和７年度

学　力　検　査

社　　会

注　意

1　指示があるまでは，この冊子を開いてはいけません。

2　解答用紙は，この冊子の中に，はさんであります。

3　答えは，全て解答用紙に記入しなさい。ただし，［　　］の欄には，何も書いてはいけません。

4　検査問題は６ページで，問題は［1］から［3］まであります。

令和７年度

検　査　問　題

社　　会

1 あおいさんは，歴史学習のまとめとして，政治上の出来事と人々の暮らしについて，略年表１を作成した。１～13の問いに答えなさい。

［略年表１］

時代区分	政治上の主な出来事	人々の暮らし
古代	①大化の改新が始まる 大宝律令が完成する ③遣唐使とともに，鑑真が来日する	律令国家では，人々は身分ごとに②戸籍に登録された
中世	④建武の新政が始まる 足利尊氏が室町幕府を開く	室町時代に，［ I ］による，村の自治が行われた
近世	⑤豊臣秀吉が全国統一を進める ⑥江戸幕府が成立する	18世紀以降，⑦農民の間で貧富の差が拡大した
近代	⑧日本が開国する ⑨大日本帝国憲法が制定される 日本が⑩第一次世界大戦に参戦する ⑪普通選挙法が制定される	明治時代に，欧米の文化が盛んに取り入れられた
現代	太平洋戦争が終わる 日本国憲法が制定される	⑫戦後の経済の成長により，生活水準が向上した

1　下線①について，次の［ a ］，［ b ］に当てはまる言葉と文の正しい組み合わせを，**ア**～**エ**から一つ選び，符号で書きなさい。

> 大化の改新を行った中大兄皇子らは，白村江の戦いに敗れた後，唐や［ a ］の侵攻に備えて西日本の各地に山城を築いた。緊張が高まる中，中大兄皇子は大津に政治の中心を移し，即位して天智天皇となり，初めて全国の戸籍を作るなど，［ b ］ための改革を急いで進めた。

ア　a＝新羅　b＝天皇の下に権力を集中する　　**イ**　a＝新羅　b＝国司の権限を強める

ウ　a＝百済　b＝天皇の下に権力を集中する　　**エ**　a＝百済　b＝国司の権限を強める

2　下線②について，次の［ c ］，［ d ］に当てはまる言葉の正しい組み合わせを，**ア**～**エ**から一つ選び，符号で書きなさい。

> 人々は，口分田の面積に応じて租を負担した。例えば資料１の戸籍であれば，この中で租を負担する者は［ c ］人である。また，調，庸といった税や，労役，兵役の義務なども課され，兵士となった人の中には［ d ］として九州北部へ送られる者もいた。

［資料１］

男	女	男	女	戸主(男)
年1歳	年25歳	年29歳	年52歳	年53歳

ア　c＝2　d＝防人　　**イ**　c＝2　d＝屯田兵

ウ　c＝4　d＝防人　　**エ**　c＝4　d＝屯田兵

3　下線③に従って唐に渡り，日本で天台宗を始めた人物の名を書きなさい。

4　下線④を始めた人物を，**ア**～**エ**から一つ選び，符号で書きなさい。

ア　桓武天皇　　**イ**　後白河上皇

ウ　後鳥羽上皇　　**エ**　後醍醐天皇

5　［ I ］に当てはまる，有力な農民を中心に作られた自治組織を何というか，書きなさい。

6　下線⑤の頃に栄えた桃山文化を代表する，資料２の作品を描いた画家の名を書きなさい。

［資料２］　**唐獅子図屏風**

唐獅子図屏風の写真

7　下線⑥が行ったことを，**ア**～**エ**から全て選び，符号で書きなさい。

ア　武士の慣習を基に御成敗式目を制定した。

イ　大名を親藩，譜代大名，外様大名に区別した。

ウ　大宰府を置き，外交や防衛に当たらせた。

エ　年貢の納入などで五人組に連帯責任を負わせた。

8　下線⑦について，資料3は，18世紀前半に江戸幕府に仕えた学者が書いたものである。次の［　e　］に当てはまる文を，「商品作物」，「お金」という二つの言葉を用いて，簡潔に書きなさい。

農村では，栽培した木綿や菜種などの［　e　］ということが広がり，自給自足的であった農村に，資料3のような変化が生じて，農民の間で貧富の差が拡大した。

［資料3］

近年の様子を聞いてみると，…田舎へも銭が行きわたって，銭で物を買うようになっている。　（部分要約）

（「政談」より作成）

9　下線⑧の後に起こった次の出来事は，略年表2の**ア**～**エ**のどの期間の出来事か。一つ選び，符号で書きなさい。

土佐藩出身の坂本龍馬などの仲介で，薩摩藩と長州藩が薩長同盟を結び，幕府と対決する姿勢を強めた。

［略年表2］

1854年	日米和親条約が結ばれる
	⇕　……**ア**
1858年	日米修好通商条約が結ばれる
	⇕　……**イ**
1860年	桜田門外の変が起こる
	⇕　……**ウ**
1862年	生麦事件が起こる
	⇕　……**エ**
1867年	大政奉還が行われる

10　下線⑨について，次の［　f　］，［　g　］に当てはまる言葉の正しい組み合わせを，**ア**～**エ**から一つ選び，符号で書きなさい。

［　f　］は，自ら海外へ調査に行き，［　g　］などで憲法について学んだ。帰国後は憲法制定の準備を進め，内閣制度ができると初代内閣総理大臣に就任した。

ア　f＝大隈重信　g＝君主権の強いドイツ　　**イ**　f＝大隈重信　g＝合衆国憲法を定めたアメリカ

ウ　f＝伊藤博文　g＝君主権の強いドイツ　　**エ**　f＝伊藤博文　g＝合衆国憲法を定めたアメリカ

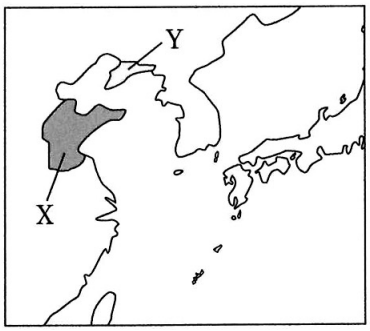

11　下線⑩について，次の［　h　］，［　i　］に当てはまる言葉の正しい組み合わせを，**ア**～**エ**から一つ選び，符号で書きなさい。

日本は［　h　］に基づいて，連合国側に立って第一次世界大戦に参戦した。ヨーロッパが主戦場となる中，日本は略地図の［　i　］にあったドイツ租借地や，南洋諸島を占領した。

［略地図］

ア　h＝日英同盟　i＝X　　**イ**　h＝日英同盟　i＝Y

ウ　h＝三国同盟　i＝X　　**エ**　h＝三国同盟　i＝Y

12　下線⑪と同年に制定され，共産主義などを取り締まった法律の名を書きなさい。

13　下線⑫について，略年表3のZの期間に起きた次の**ア**～**ウ**の出来事を，年代の古い順に並べ，符号で書きなさい。

ア　朝鮮戦争をきっかけに特需景気が起こった。

イ　第四次中東戦争から石油危機が発生した。

ウ　池田勇人内閣が所得倍増を掲げた。

［略年表3］

1945年	ポツダム宣言を受諾する
1946年	日本国憲法が公布される
	⇕　Z
1991年	バブル経済が崩壊する

2

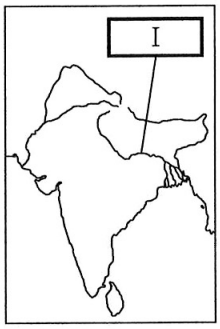

なみさんは，海外の3人の中学生からオンラインで話を聞いて，日本と比較し，まとめを書いた。1～12の問いに答えなさい。

[略地図1]

[インドのリヤさんの話]

インドでは，北部の［ Ⅰ ］流域の平野や南部の沿岸部などに人口が集中しています。多くの言語が使われており，共通の言語である［ Ⅱ ］を話す人も多くいます。また，［ Ⅲ ］を信仰する人が総人口の約80％を占めています。今後，人口増加が進み，エネルギーの確保が難しくなることが予測されるため，再生可能エネルギーの利用や省エネルギーの普及にも取り組んでいます。

1 ［ Ⅰ ］に当てはまる川の名を，略地図1を参考にして書きなさい。

2 ［ Ⅱ ］，［ Ⅲ ］に当てはまる言葉の正しい組み合わせを，**ア**～**エ**から一つ選び，符号で書きなさい。

ア Ⅱ＝英語　Ⅲ＝仏教　**イ** Ⅱ＝英語　Ⅲ＝ヒンドゥー教
ウ Ⅱ＝スペイン語　Ⅲ＝仏教　**エ** Ⅱ＝スペイン語　Ⅲ＝ヒンドゥー教

[略地図2]

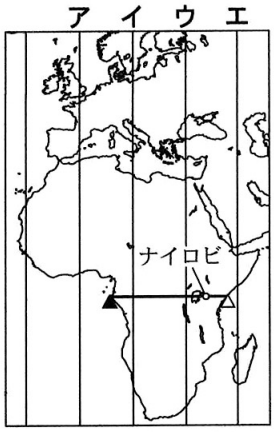

注：本初子午線と，本初子午線から15度ごとの経線が示してある。

[ケニアのアダンさんの話]

①ケニアは，東経135度を標準時子午線とする日本とは6時間の時差があります。②私の住むナイロビは，アフリカの東部に位置し，年間を通して涼しい気候です。また，ケニアでは，地形や気候を生かして茶や切り花，コーヒーといった農作物の栽培が盛んです。アフリカには，特定の農作物や鉱産資源の輸出に頼っている国も多いですが，現在は海外からの援助を受け，新たな産業の育成や生活環境の改善に取り組んでいます。

3 下線①について，ケニアの標準時子午線に当たるものを，略地図2の**ア**～**エ**から一つ選び，符号で書きなさい。

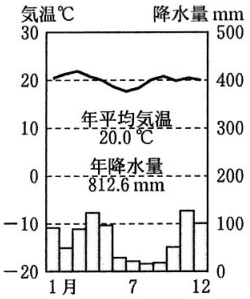

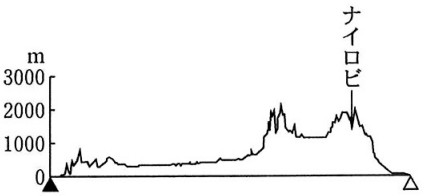

4 次の文は，下線②について説明したものである。次の［ a ］に当てはまる文を，略地図2と図を参考にして，「赤道」，「標高」という二つの言葉を用いて，簡潔に書きなさい。

ケニアにはサバナが広がる地域があるにもかかわらず，ナイロビは，グラフ1のように，年平均気温が20℃と涼しい気候である。これは，ナイロビのある場所が［ a ］ことによるものである。

[グラフ1] ナイロビの気温と降水量

（「気象庁資料」より作成）

[図] 略地図2の▲－△間の断面図

注：断面図の縦横比は，実際と異なる。
（「地理院地図」より作成）

[オーストラリアのゾーイさんの話]

オーストラリアでは，表1のように，かつては輸出の約40％を占めていた［ Ⅳ ］にかわり，現在では鉄鉱石や石炭が重要な輸出品になっています。また，オーストラリアは，イギリスからの移民が中心になって国づくりを進めてきました。近年では，1989年の［ Ⅴ ］の結成を主導するなど，アジア諸国との経済協力を進めるとともに，［ Ⅵ ］の人々の，先住民としての権利を尊重する政策も進めています。

[表1] オーストラリアの輸出品目（上位3品目）の金額の割合の変化

（単位：％）

1960年		2017年	
Ⅳ	40.5	鉄鉱石	21.1
小麦	7.7	石炭	18.8
肉類	7.2	天然ガス	8.5
総額　19億ドル		総額　2302億ドル	

（「国連資料」などより作成）

5 ［ Ⅳ ］に当てはまる言葉を，**ア**～**エ**から一つ選び，符号で書きなさい。

ア 羊毛　**イ** 綿花　**ウ** 天然ゴム　**エ** 石油

6 ［ Ⅴ ］，［ Ⅵ ］に当てはまる言葉の正しい組み合わせを，**ア**～**エ**から一つ選び，符号で書きなさい。

ア Ⅴ＝APEC　Ⅵ＝マオリ　**イ** Ⅴ＝APEC　Ⅵ＝アボリジニ
ウ Ⅴ＝ASEAN　Ⅵ＝マオリ　**エ** Ⅴ＝ASEAN　Ⅵ＝アボリジニ

［なみさんのまとめ］

日本は，インドとは逆に人口減少に直面しており，地方では，若者が都市に流出したり，経済が衰退したりすることなどがいっそう進む［ Ⅶ ］と呼ばれる現象が大きな課題になっている。日本は，オーストラリアなどから多くの資源を輸入しており，③海に面した平野に造られた都市を中心に，④石油化学，自動車工業などの工業地域が発達している。また，ケニア同様，気候や地形を生かした農業が盛んで，中央高地で高原野菜の栽培が，⑤北海道地方や九州地方で畜産が行われている。漁業も盛んで，東日本の太平洋の沖合には，暖流と寒流とがぶつかる［ Ⅷ ］という場所があるために，豊かな漁場となっている。さらに，資源の多くを輸入に頼る日本は，インドと同じく⑥再生可能エネルギーを利用する取り組みが進んでいる。

7 ［ Ⅶ ］に当てはまる言葉を書きなさい。

8 下線③について，次の［ b ］に当てはまる地形の名を書きなさい。

川によって運ばれた細かい土砂がたまってできた地形のうち，海に面した河口や大きな湖に川が流れこむところには，［ b ］という地形が見られ，水田として利用されたり，写真１のように都市が発達したりしている。

［写真１］

三角州の写真

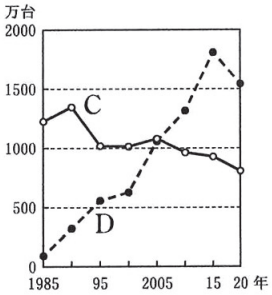

9 下線④について，表２のA，Bは第二次産業，第三次産業，グラフ２のC，Dは国内生産，海外生産のいずれかである。第二次産業と海外生産の正しい組み合わせを，**ア**～**エ**から一つ選び，符号で書きなさい。

ア 第二次産業＝A　海外生産＝C

イ 第二次産業＝A　海外生産＝D

ウ 第二次産業＝B　海外生産＝C

エ 第二次産業＝B　海外生産＝D

［表２］ 産業別人口割合の上位５都県（2020年）　（単位：％）

A		B	
東京都	84.6	富山県	33.2
沖縄県	81.7	滋賀県	33.0
神奈川県	79.0	岐阜県	32.7
千葉県	78.5	静岡県	32.7
福岡県	77.7	愛知県	32.4

（「国勢調査資料」より作成）

［グラフ２］ 日本の自動車メーカーの自動車生産台数の推移

（「日本自動車工業会資料」より作成）

10 下線⑤について，グラフ３のE，Fは北海道地方，九州地方，グラフ４のG，Hは飲用，加工用のいずれかである。北海道地方と加工用の正しい組み合わせを，**ア**～**エ**から一つ選び，符号で書きなさい。

ア 北海道地方＝E　加工用＝G

イ 北海道地方＝E　加工用＝H

ウ 北海道地方＝F　加工用＝G

エ 北海道地方＝F　加工用＝H

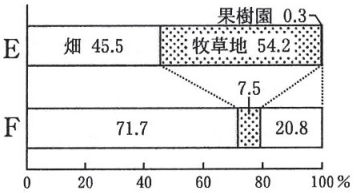

［グラフ３］ 耕地の内訳（2023年）

（「作物統計」より作成）

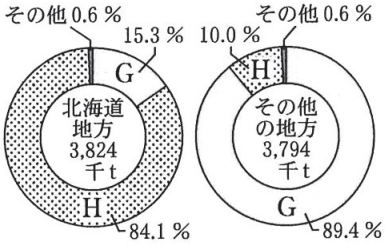

［グラフ４］ 飲用と加工用に生産される生乳の割合（2022年）

（「牛乳乳製品統計」より作成）

11 ［ Ⅷ ］に当てはまる言葉を書きなさい。

12 下線⑥について，次の［ c ］に当てはまる言葉を，**ア**～**エ**から一つ選び，符号で書きなさい。

グラフ５は，［ c ］発電による2022年度の地方別の発電量の割合を示している。九州地方では，写真２のような［ c ］を利用した発電が盛んに行われている。

ア 地熱　**イ** 風力　**ウ** 水力　**エ** 火力

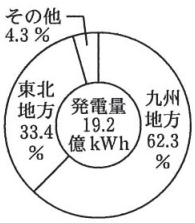

［グラフ５］

（「電力調査統計」より作成）

［写真２］

発電所の写真

（大分県ホームページより作成）

3 さくらさんとつばささんは，公民の授業で学習した内容についてまとめを書いた。1～13の問いに答えなさい。

［さくらさんのまとめ］ **現代社会の課題**

《国際社会の課題》

国際社会では，各国が①国際法を尊重して②国際協調の体制を作ることが求められる。第二次世界大戦後，先進工業国と発展途上国との間で経済格差が拡大する南北問題が生じた。また，途上国の中でも，近年急速に経済成長する新興国が現れる一方で，サハラ砂漠から南のアフリカで産業の発展や資源の開発が後れている国もある。このように途上国の間で広がっている経済格差の問題を，［ Ⅰ ］と呼んでおり，その解決にも国際協力が必要である。

《情報化の課題》

情報通信技術の発達により，個人的な情報が本人の知らないうちに流出することがある。そこで，日本では，法律に基づき，国や地方，民間の情報管理者に，個人に関する情報を厳重に管理することを義務づける［ Ⅱ ］が設けられている。

《少子高齢社会の課題》

だれもが安心して暮らせる社会を実現するために，③社会保障の充実が求められる。日本では，少子高齢化により現役世代の負担が増えており，④社会保障の充実と国民の負担の在り方が課題になっている。

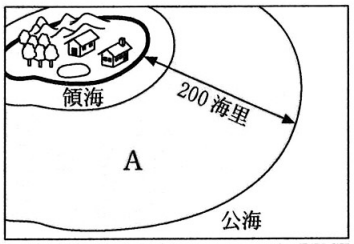

1 下線①によって，魚などの漁業資源や，石油や天然ガスなどの鉱産資源について，沿岸の国が独占的に調査したり，開発したりできる範囲が定められている。図1のAが示す，この海域の名を書きなさい。

［図1］

2 下線②について，次の［ a ］，［ b ］に当てはまる言葉の正しい組み合わせを，**ア**～**エ**から一つ選び，符号で書きなさい。

> 1945年に世界の平和と安全を実現するため，国際連合憲章が採択され，本部を［ a ］に置いて国際連合が創設された。その主な機関の一つである［ b ］は，世界の平和と安全を維持するため，強い権限を与えられており，重要な問題を扱う際は，常任理事国が1か国でも反対すると決定できない。

ア a＝ジュネーブ　b＝総会　**イ** a＝ジュネーブ　b＝安全保障理事会
ウ a＝ニューヨーク　b＝総会　**エ** a＝ニューヨーク　b＝安全保障理事会

3 ［ Ⅰ ］に当てはまる言葉を書きなさい。

4 ［ Ⅱ ］に当てはまる制度の名を書きなさい。

5 下線③について，次の［ c ］，［ d ］に当てはまる言葉の正しい組み合わせを，**ア**～**エ**から一つ選び，符号で書きなさい。

> 日本の社会保障制度は，日本国憲法第25条に「健康で文化的な最低限度の生活を営む権利」と規定される［ c ］権の考え方に基づき，四つの柱からなっている。そのうち［ d ］は，高齢者や障がいのある人々，子どもなど，社会の中で弱い立場になりやすい人々を支援することをさしている。

ア c＝生存　d＝社会福祉　**イ** c＝生存　d＝公衆衛生
ウ c＝平等　d＝社会福祉　**エ** c＝平等　d＝公衆衛生

6 下線④について，グラフ1のB，Cとグラフ2のD，Eは，それぞれ日本，スウェーデンのいずれかである。日本の正しい組み合わせを，**ア**～**エ**から一つ選び，符号で書きなさい。

ア グラフ1＝B　グラフ2＝D
イ グラフ1＝B　グラフ2＝E
ウ グラフ1＝C　グラフ2＝D
エ グラフ1＝C　グラフ2＝E

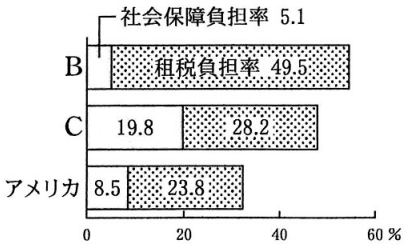

［グラフ1］ **社会保障負担率と租税負担率（2020年）**

注：国民所得に占める割合を示す。
（「厚生労働省資料」より作成）

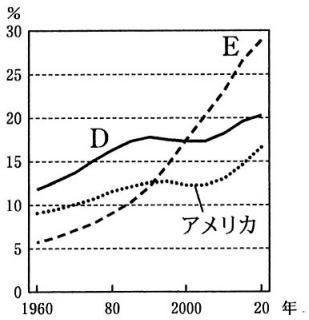

［グラフ2］ **高齢化率の推移**

（「内閣府資料」より作成）

［つばささんのまとめ］　私たちの社会参加

《政治への参加》

民主主義を効果あるものにするために，私たち一人一人の積極的な政治参加が必要であり，なかでも重要なものは選挙である。現在，日本では，一定の年齢以上の全ての国民が選挙権をもつ普通選挙，一人一票の［ Ⅲ ］，代表を直接選ぶ直接選挙，無記名で投票する秘密選挙の，4原則の下で選挙が行われている。

日本では，三権分立を採っている。これは立法権，行政権，司法権を別々の機関がもつことで，国の［ Ⅳ ］という考え方である。日本では立法権は国会，行政権は⑤内閣，司法権は裁判所がそれぞれもっている。国会は，主権をもつ国民が直接選んだ議員によって組織されるため，三権の中でも重要な地位にある。また，国民は，最高裁判所の裁判官に対して国民審査を行っている。2009年からは，裁判員制度も始まり，⑥裁判が国民にとって身近で分かりやすいものになることで，司法への信頼が深まることが期待されている。

《経済活動への参加》

私たちが使用する紙幣は，日本銀行券とも呼ばれる。日本銀行は日本の中央銀行として主に三つの役割をもち，紙幣の発行はその一つである［ Ⅴ ］としての役割である。家族や個人といった消費生活の単位である家計，生産を目的として組織された企業，そして⑦市場経済の中で多くの役割を果たす政府が，⑧経済的な活動を行う三つの主体である。私たちは，普段，買い物をしたり，働いたり，様々なサービスを受けたりすることで，経済活動に参加している。

7　［ Ⅲ ］に当てはまる言葉を，漢字で書きなさい。

8　［ Ⅳ ］に当てはまる文を，「集中」，「国民の人権」という二つの言葉を用いて，簡潔に書きなさい。

9　下線⑤について，日本国憲法に定められた内閣の主な仕事の一つとして適切なものを，**ア**～**エ**から一つ選び，符号で書きなさい。

ア　弾劾裁判所の設置　　**イ**　条約の締結　　**ウ**　令状の発行　　**エ**　予算の審議・議決

10　下線⑥について，次の［ e ］，［ f ］に当てはまる言葉の正しい組み合わせを，**ア**～**エ**から一つ選び，符号で書きなさい。

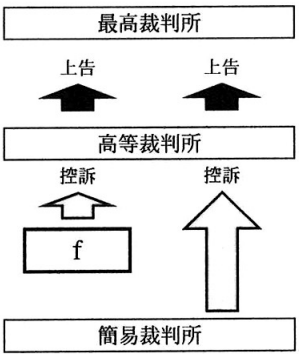

［図2］　三審制の仕組み

日本では，三審制が採られている。有罪か無罪かを決める［ e ］裁判は，図2のように，簡易裁判所か［ f ］で第一審が行われ，判決が不服な場合は高等裁判所に控訴できる。さらに，第二審の判決にも不服な場合，最高裁判所に上告することができる。なお，［ f ］の裁判では，裁判員が参加することがある。

ア　e＝刑事　f＝家庭裁判所　　**イ**　e＝刑事　f＝地方裁判所

ウ　e＝民事　f＝家庭裁判所　　**エ**　e＝民事　f＝地方裁判所

11　［ Ⅴ ］に当てはまる言葉を書きなさい。

12　下線⑦について，次の［ g ］に当てはまる機関の名を書きなさい。

市場経済では，多くの企業が商品の供給量を競い合っているが，競争が弱まると，消費者は不当に高い価格で商品を購入する状況が起こることがある。このため，競争を促すことを目的とした独占禁止法が制定され，［ g ］という機関がこの法律に基づいて，監視や指導を行っている。

13　下線⑧について，つばささんは，家計・企業・政府の間で行われる経済的な活動の関係を，図3のようにまとめた。［ F ］，［ G ］に当てはまる言葉の正しい組み合わせを，**ア**～**エ**から一つ選び，符号で書きなさい。

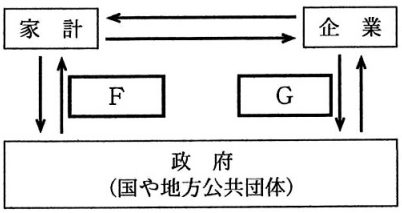

［図3］

ア　F＝公務員の給料　G＝法人税

イ　F＝公務員の給料　G＝相続税

ウ　F＝株式の配当　G＝法人税

エ　F＝株式の配当　G＝相続税

社　会　解　答　用　紙

□ の欄には，何も記入しないこと。

1

	1	
	2	
	3	
	4	
	5	
	6	
	7	
	8	
	9	
	10	
	11	
	12	
	13	古い出来事 ⟶ 新しい出来事 ⟶ ⟶

2

	1	川
	2	
	3	
	4	
	5	
	6	
	7	化
	8	
	9	
	10	
	11	
	12	

3

	1	
	2	
	3	
	4	制度
	5	
	6	
	7	選挙
	8	
	9	
	10	
	11	銀行
	12	
	13	

この欄には，何も記入しないこと。

受検番号	

合計	

社会解答　計100点

(注)ここに示した以外の細部については，学校ごとに統一すること。

問題		配点	正答	備考
1 34点	1	3点	ア	
	2	3点	ウ	
	3	2点	最澄	
	4	2点	エ	
	5	2点	惣	
	6	2点	狩野永徳	
	7	3点	イ，エ	全て正解で正答とする。順序は問わない。
	8	4点	商品作物を売り，お金を得る	正答の一例である。
	9	2点	エ	
	10	3点	ウ	
	11	3点	ア	
	12	2点	治安維持法	
	13	3点	ア → ウ → イ	
2 33点	1	2点	ガンジス	
	2	3点	イ	
	3	3点	エ	
	4	4点	赤道付近であるが，標高が高い	正答の一例である。
	5	3点	ア	
	6	3点	イ	
	7	2点	過疎	
	8	2点	三角州(又は，デルタ)	
	9	3点	エ	
	10	3点	イ	
	11	2点	潮境(又は，潮目)	
	12	3点	ア	
3 33点	1	2点	排他的経済水域(又は，経済水域)	「EEZ」，「EZ」も可とする。
	2	3点	エ	
	3	2点	南南問題	
	4	2点	個人情報保護	
	5	3点	ア	
	6	3点	エ	
	7	2点	平等	漢字のみ正答とする。
	8	4点	権力の集中を防ぎ，国民の人権を守る	正答の一例である。
	9	2点	イ	
	10	3点	イ	
	11	2点	発券	
	12	3点	公正取引委員会	
	13	2点	ア	