令和２年度

学力検査問題

社　　会

注　意

1　指示があるまでは，検査問題を開いてはいけません。

2　検査問題は表紙を除いて６ページで，問題は 1 から 3 まであります。

3　答えは，全て解答用紙に記入しなさい。

1 ゆうきさんは，歴史の授業で学習した内容について，情報の伝わり方や広がり方に着目して，時代区分ごとにまとめを書いた。1～11の問いに答えなさい。

[ゆうきさんのまとめ]

原始・古代 ［資料1］

紀元前16世紀頃に黄河の流域におこった［ Ⅰ ］では，資料1のように，漢字の基となった甲骨文字が作られた。

その後，漢字は渡来人によって日本に伝えられた。渡来人は，大和政権において，朝廷の記録や財政に当たったり，外国への手紙を作ったりするなど，様々な面で活躍した。

甲骨文字

古代 ［資料2］

奈良時代には，神話や伝承，記録などを基にした歴史書などがまとめられた。また，和歌も盛んになり，大伴家持がまとめたといわれる「［ Ⅱ ］」には，防人や農民の歌なども収められている。

平安時代には，資料2のように，漢字を変形させて，日本語の発音を表せるように工夫した仮名文字が作られ，多くの文学作品が生まれた。

仮名文字

中世 ［資料3］

鎌倉時代には，地頭となった①武士が荘園を勝手に支配することがあったため，農民が資料3のような訴状を作って領主に訴えたり，②地頭と領主の争いを幕府が裁いたりすることもあった。

室町時代には，各地で土一揆が起きた。農民は荘園領主などに抵抗し，奈良市には，借金帳消しを宣言した文字が彫られた岩が残されている。

百姓等申状

近世 ［資料4］

戦国時代から③安土桃山時代に盛んに行われた南蛮貿易によって，活版印刷術が伝わり，資料4の「平家物語」のように，様々な書物がローマ字で印刷された。

江戸時代には，④鎖国によって，日本人は海外に行くことができなくなった。幕府は，貿易を行う中国人やオランダ人に風説書を提出させるなどして，⑤海外の情報を独占した。

ローマ字の平家物語

近代 ［資料5］

明治時代には活版印刷が普及した。日刊新聞や雑誌などを通して，欧米の思想は人々に影響を与え，⑥自由民権運動へとつながった。

資料5は，［ Ⅲ ］を見こした米の買い占めから，富山県で始まった米騒動を伝える新聞記事である。このように，大正時代には，新聞の報道を通じて，情報が全国に広がった。

米騒動の様子

現代 ［資料6］

⑦第二次世界大戦中は言論への統制が強化されたが，終戦後には，GHQの占領政策に反しない範囲で，言論の自由が回復された。復刊，創刊された新聞などは，知識層に影響を与えた。

また，1950年代には週刊誌ブームが起こり，資料6のような雑誌が広く読まれた。こうした⑧マスメディアの発達は，人々の生活や社会に大きな影響を与えた。

週刊少年サンデー

1 ［ Ⅰ ］に当てはまる中国の王朝を，ア～エから一つ選び，符号で書きなさい。

ア 殷　イ 秦　ウ 漢　エ 隋

2 ［ Ⅱ ］に当てはまる和歌集の名を書きなさい。

3 下線①に関する次のア～ウの出来事を，年代の古い順に並べ，符号で書きなさい。

ア 白河上皇が，武士も家臣にするなど，自由に人材を登用した。

イ 平清盛が，武士として初めて太政大臣となった。

ウ 天皇と上皇の対立や政治の実権をめぐる対立などから，保元の乱が起きた。

4 下線②について，1232年に，北条泰時が，武士の裁判の基準として定めた法律の名を書きなさい。

5 下線③について，右の文の［ a ］，［ b ］に当てはまる言葉の正しい組み合わせを，ア～エから一つ選び，符号で書きなさい。

豊臣秀吉は太閤検地を行い，［ a ］という統一的な基準で全国の土地を表した。また，［ b ］の征服を目指して，大軍を朝鮮に派遣した。

ア a＝地価　b＝明　イ a＝地価　b＝元

ウ a＝石高　b＝明　エ a＝石高　b＝元

6　下線④について，次の文を読んで，(1)，(2)に答えなさい。

当初，ヨーロッパの書物は，輸入が認められなかったが，X享保の改革で，キリスト教に関係しない，漢訳されたヨーロッパの書物の輸入が認められた。18世紀後半には，杉田玄白などが，資料7の「 c 」を出版し，「 d 」の基礎を築いた。

[資料7]

解体新書

(1)　下線Xで行われた政策を，ア～エから一つ選び，符号で書きなさい。

ア　日米修好通商条約を結んだ。　　イ　株仲間の解散を命じた。

ウ　生類憐みの令を出した。　　エ　上げ米の制を定めた。

(2)　「 c 」，「 d 」に当てはまる言葉の正しい組み合わせを，ア～エから一つ選び，符号で書きなさい。

ア　c＝解体新書　d＝国学　　イ　c＝解体新書　d＝蘭学

ウ　c＝古事記伝　d＝国学　　エ　c＝古事記伝　d＝蘭学

7　下線⑤について，次の「 e 」に当てはまる法令の名を書きなさい。

19世紀になると，外国の船が日本に近づいてくるようになり，1825年，幕府は「 e 」を出した。しかし，アヘン戦争で清がイギリスに敗れたことを知ると，幕府は「 e 」をやめ，日本に寄港した外国船に燃料のまきや水を与えるよう命じる一方で，軍事力の強化を目指した。

8　下線⑥について，(1)，(2)に答えなさい。

(1)　略年表のYの後，政府の中心になり，新たに内務省を設置して内務卿となった人物の名を，漢字で書きなさい。

(2)　略年表のZの期間に起きた次のア～ウの出来事を，年代の古い順に並べ，符号で書きなさい。

[略年表]

19世紀	征韓論政変が起こる……Y ↕ Z 第一回帝国議会が開かれる

ア　大日本帝国憲法の発布　　イ　民撰議院設立の建白書の提出　　ウ　自由党の結成

9　「 Ⅲ 」に当てはまる出来事を，ア～エから一つ選び，符号で書きなさい。

ア　日露戦争　　イ　五・四運動　　ウ　満州事変　　エ　シベリア出兵

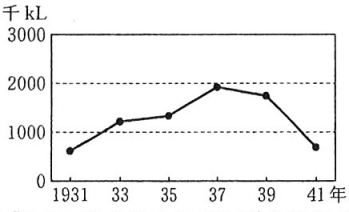

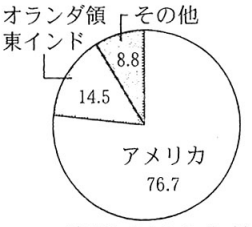

10　下線⑦について，次の「 f 」に当てはまることがらを，グラフ1，2を参考にして，「日本」，「石油」という二つの言葉を用いて，簡潔に書きなさい。

1941年，日本は日ソ中立条約を結ぶと，フランス領インドシナの南部へ軍を進めた。こうした動きに対してアメリカは，「 f 」して経済的に封鎖する対応をとり，イギリスやオランダも同調した。日本では，こうした欧米諸国の動きを打ち破るには，早期に開戦するしかないという主張が高まった。

[グラフ1]　日本の石油の輸入量の変化

(「数字でみる日本の100年」より作成)

[グラフ2]　日本の石油の輸入先とその割合(1940年)(単位：%)

(「昭和史」より作成)

11　下線⑧について，次の「 g 」，「 h 」に当てはまる言葉の正しい組み合わせを，ア～エから一つ選び，符号で書きなさい。

大衆の娯楽としては映画が人気を集め，「羅生門」の監督である「 g 」などが，世界的にも高い評価を受けた。1950年代末には「 h 」が急速に普及し，全国の人々は，「 h 」を通じて同じ内容の情報を同時に得るようになっていった。

ア　g＝川端康成　h＝テレビ　　イ　g＝川端康成　h＝インターネット

ウ　g＝黒澤明　h＝テレビ　　エ　g＝黒澤明　h＝インターネット

2 ゆりさんとしげるさんは，地理の授業を通して興味をもった国や地域と2人の住む関東地方について調べ，まとめを書いた。1～12の問いに答えなさい。

［ゆりさんのまとめ］ ヨーロッパの人々の暮らし

ヨーロッパの人々は，自然環境に応じた様々な農業を行っている。地中海沿岸では，オリーブや［ a ］など，果樹の栽培が盛んな地中海式農業を行う一方，①ヨーロッパ北部やアルプス山脈の周辺では，酪農を中心に行っている。

また，ヨーロッパでは，国境に近い地域を中心に，国境をこえる通勤や買い物が盛んである。フランスと［ b ］の間に建設された鉄道用の海底トンネルを走るユーロスター，ドイツの特急ICEなどの高速鉄道のほか，高速道路，航空路線も充実しており，人々の移動は整備された交通網に支えられている。

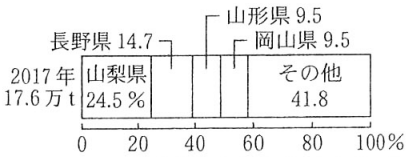

1 グラフ1は，［ a ］の日本における県別生産量の割合を示したものである。［ a ］に当てはまる果樹を，**ア**～**エ**から一つ選び，符号で書きなさい。

ア りんご　**イ** みかん　**ウ** ぶどう　**エ** うめ

［グラフ1］

（「農林水産省資料」より作成）

2 下線①の沿岸部には，氷河の侵食で造られた谷に海水が入り込んでできた，細長く奥行きのある湾が多く見られる。沈水海岸の一つで，このような特徴をもつ地形の名を書きなさい。

3 ［ b ］に当てはまる国を，**ア**～**エ**から一つ選び，符号で書きなさい。

ア イギリス　**イ** スイス　**ウ** オランダ　**エ** イタリア

［しげるさんのまとめ］ 海洋国と内陸国

フィジーは，大小およそ330の島からなる海洋国で，②漁業は重要な産業の一つである。また，さんご礁が発達するなど豊かな自然があり，観光業も盛んである。一方，③観光開発による環境破壊などの問題がある。④ボリビアは，フィジーとほぼ同緯度に位置するが，フィジーと異なり，国土が全く海に面していない内陸国である。ボリビアの主な都市であるラパスは，アンデス山脈の中に広がることで知られている。

4 下線②について，次の［ X ］に当てはまる言葉を書きなさい。

フィジーと同じ海洋国である日本は，世界有数の水産国として発展してきた。しかし，各国が［ X ］という，領海の外側で沿岸から200海里までの，漁業資源や鉱産資源などを開発し管理する権利の及ぶ海域を設定するようになったこともあり，日本の漁獲量は減少した。

5 下線③について，開発，環境，人権などの問題に取り組む民間団体の一つである「非政府組織」の略号を，大文字のアルファベット3字で書きなさい。

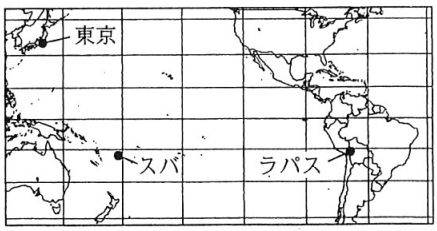

6 下線④について，次の［ Y ］，［ Z ］に当てはまる言葉の正しい組み合わせを，略地図1を参考にして，**ア**～**エ**から一つ選び，符号で書きなさい。

フィジーは，ニュージーランドなどと同じ，［ Y ］州に属している。一方，ボリビアは，ブラジルなどと同じ，南アメリカ州に属している。略地図1を用いて，フィジーの首都のスバとボリビアの都市のラパスの位置を確認すると，スバ，ラパスともに，東京より緯度が［ Z ］ことが分かる。

［略地図1］

注：赤道及び15度ごとの緯線と，180度の経線及び30度ごとの経線が示してある。また，緯線と経線は直角に交わっている。

ア Y＝アジア　Z＝高い　**イ** Y＝アジア　Z＝低い
ウ Y＝オセアニア　Z＝高い　**エ** Y＝オセアニア　Z＝低い

［２人のまとめ］　日本の中心としての関東地方

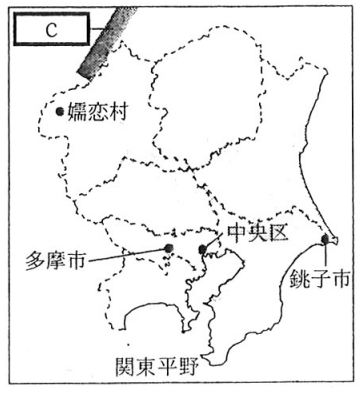

関東地方の大部分は，太平洋側の気候である。夏は蒸し暑く，冬は略地図２の［　c　］をこえる季節風の影響を受けて乾燥する。

関東地方は，総人口が日本で最も多い地方である。高度経済成長やバブル経済など，⑤社会の変化とともに，人口の移動が見られた。

人口が集中しているため，産業活動も盛んである。工業では，三大工業地帯の一つで，東京都や神奈川県の臨海部を中心に発達してきた［　d　］をはじめ，内陸部まで工業地域が見られる。一方，農業では，野菜の生産が盛んである。例えばキャベツは，千葉県や⑥茨城県などの大都市近郊や，⑦群馬県嬬恋村のような高原などで生産されている。

また，関東地方は，世界と日本とを結ぶ日本の玄関になっている。日本有数の港や空港を利用して，人や⑧物の移動が活発に行われている。

［略地図２］

7　［　c　］に当てはまる山脈を，ア～エから一つ選び，符号で書きなさい。

ア　飛騨山脈　　イ　木曽山脈　　ウ　越後山脈　　エ　奥羽山脈

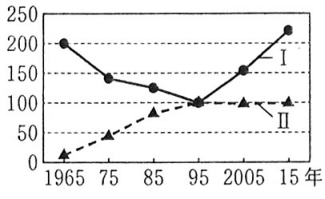

8　下線⑤について，グラフ２のⅠ，Ⅱ，表１のⅢ，Ⅳは，東京都中央区，東京都多摩市のいずれかである。東京都中央区の正しい組み合わせを，ア～エから一つ選び，符号で書きなさい。

［グラフ２］　1995 年を 100 としたときの人口の変化

［表１］　年齢層別の人口の割合（2015 年）（単位：％）

	Ⅲ	Ⅳ	日本全体
0～14 歳	12.0	12.2	12.9
15～64 歳	71.6	62.4	61.5
65 歳以上	16.4	25.4	25.6

（グラフ２，表１とも「東京都の統計」などより作成）

ア　グラフ２＝Ⅰ　表１＝Ⅲ　　イ　グラフ２＝Ⅰ　表１＝Ⅳ

ウ　グラフ２＝Ⅱ　表１＝Ⅲ　　エ　グラフ２＝Ⅱ　表１＝Ⅳ

9　［　d　］に当てはまる工業地帯の名を書きなさい。

10　下線⑥の県庁所在地の名を，漢字で書きなさい。

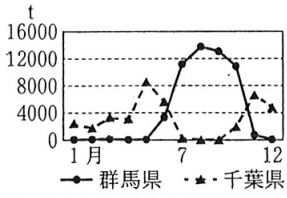

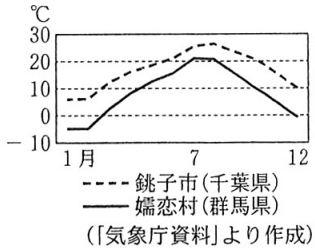

11　下線⑦について，群馬県のキャベツの生産の特徴を千葉県と比べたとき，グラフ３のようになる理由を，グラフ４，資料を参考にして，「標高」，「夏」という二つの言葉を用いて，簡潔に書きなさい。

［グラフ３］　東京都中央卸売市場のキャベツの入荷量（2018 年）

（「東京都中央卸売市場資料」より作成）

［グラフ４］　キャベツの主な産地の月別平均気温（2018 年）

（「気象庁資料」より作成）

［資料］

・キャベツは高温に弱い。
・略地図２から，千葉県銚子市は，関東平野にあることが分かる。

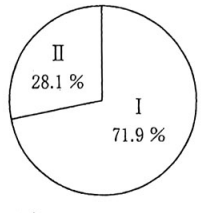

12　下線⑧について，グラフ５のⅠ，Ⅱ，表２のⅢ，Ⅳは，2016 年における日本の海上輸送，航空輸送のいずれかである。海上輸送の正しい組み合わせを，ア～エから一つ選び，符号で書きなさい。

［グラフ５］　輸入額の輸送手段別の割合

［表２］　輸送手段別の輸入品目

Ⅲ		Ⅳ	
輸入品目	割合（%）	輸入品目	割合（%）
医薬品	12.8	原油	11.8
半導体など	11.0	液化ガス	7.0
事務用機器	6.4	石炭	3.5

注：割合（%）とは，それぞれの輸送手段別の輸入額全体に占める割合である。

（グラフ５，表２とも「数字でみる物流 2018 年度版」などより作成）

ア　グラフ５＝Ⅰ　表２＝Ⅲ　　イ　グラフ５＝Ⅰ　表２＝Ⅳ

ウ　グラフ５＝Ⅱ　表２＝Ⅲ　　エ　グラフ５＝Ⅱ　表２＝Ⅳ

3 みきさんは，公民の授業で学習した内容についてまとめを書いた。まとめ１～４は，その一部である。１～11の問いに答えなさい。

［まとめ１］ 人権保障と新しい人権

①人権が保障されるまでには，人々の長年にわたる努力があった。日本国憲法にも，様々な人権が規定されているが，産業の発達などに伴い，「新しい人権」が主張されるようになった。例えば，高度経済成長期には，②水俣病など，各地で公害が深刻化すると，良好な環境を求める権利として環境権が主張されるようになった。

環境保全のためには，現在，国や地方などの責務を定めた［ I ］が制定されている。また，大規模な開発事業を行う前に環境への影響を調査する環境アセスメント（環境影響評価）も義務づけられている。

1 下線①について，次の**ア**～**ウ**の出来事を，年代の古い順に並べ，符号で書きなさい。

ア 人権を，人類普遍の価値として認める世界人権宣言が採択された。

イ 人間らしい生活を保障しようとする社会権を認めるワイマール憲法が制定された。

ウ 人は生まれながらに自由で平等な権利をもつとするフランス人権宣言が発表された。

2 下線②について，水俣市がある熊本県を，解答用紙の略地図に鉛筆でぬりつぶして示しなさい。

3 ［ I ］は，国が1993年に，公害対策基本法を発展させて制定した法律である。この法律の名を書きなさい。

［まとめ２］ 私たちの生活と政治・裁判

私たちの生活と政治とは，深く関わっている。より良い社会を創るため，私たち一人一人が政治に関心をもち，多様な意見を検討し，③選挙などを通して政治参加する必要がある。

また，社会の秩序を保つためには，法など，社会の決まりが必要になる。法に基づいて争いを解決することを司法（裁判）という。日本では，裁判をより身近で公正なものにするために司法制度改革が進められ，その一環として④裁判員制度も始まった。国民が裁判に参加することで，裁判の内容や進め方に国民の視点や感覚が反映され，司法への理解と信頼が深まることが期待されている。

4 下線③について，次の［ a ］に当てはまる言葉を，漢字で書きなさい。

日本の衆議院議員の選挙，参議院議員の選挙では，得票に応じて各政党の議席数を決める［ a ］制が採用されている。［ a ］制は，衆議院議員の選挙では，全国を11のブロックに分けて行われるが，参議院議員の選挙では，全国を一つの単位として行われる。

5 下線④について，次の文を読んで，(1)，(2)に答えなさい。

裁判員制度の対象となるのは，［ b ］事件であり，裁判員は，［ c ］裁判所で行われる第一審にのみ参加する。一つの事件の裁判を，原則として６人の裁判員と３人の裁判官が一緒に担当して，裁判員と裁判官が話し合って（評議），被告人が有罪か無罪か，有罪の場合はどのような刑罰にするかを決める（評決）。X意見がまとまらない場合は多数決で決定するが，多数側に裁判官が１人以上含まれている必要がある。

(1) ［ b ］，［ c ］に当てはまる言葉の正しい組み合わせを，**ア**～**エ**から一つ選び，符号で書きなさい。

ア b＝民事　c＝高等　　**イ** b＝民事　c＝地方

ウ b＝刑事　c＝高等　　**エ** b＝刑事　c＝地方

(2) 下線Xについて，みきさんのクラスでは，裁判官を招いて，班ごとに架空の事件について模擬裁判を行った。模擬裁判の結果，有罪となるものを，表の**ア**～**オ**から全て選び，符号で書きなさい。

［表］ 模擬裁判の結果

班	裁判官		裁判員	
	有罪	無罪	有罪	無罪
ア	0人	3人	5人	1人
イ	1人	2人	4人	2人
ウ	1人	2人	2人	4人
エ	2人	1人	2人	4人
オ	2人	1人	4人	2人

［まとめ３］　株式会社の仕組みと企業の社会的責任

株式会社は，株式を発行して資金を集め，会社の活動を行う。株式を購入した出資者は［　Ⅱ　］と呼ばれ，利潤の一部を配当として受け取る。また，［　Ⅱ　］総会に出席して，経営方針などについて議決することができる。

株式は，証券取引所で売買され，株価が決定される。株価は，人々の期待や⑤企業の業績を反映し，変化する。企業の規模が大きくなるにつれて，企業の活動は社会に大きな影響を及ぼすようになる。

現代では，企業は利潤の追求だけでなく，⑥消費者の安全や雇用の確保など，企業の社会的責任（CSR）を果たすべきだと考えられている。

6　［　Ⅱ　］に当てはまる言葉を書きなさい。

7　下線⑤について，次の［　d　］，［　e　］に当てはまる言葉の正しい組み合わせを，ア～エから一つ選び，符号で書きなさい。

企業の業績は景気と関係する。例えば，企業の業績が悪化すると，景気は後退する。そこで，日本銀行は一般の銀行が保有する国債などを買う。すると，一般の銀行は手持ちの資金が［　d　］ため，企業に資金を積極的に貸し出そうと，貸し出し金利を［　e　］。そのため，企業は資金を借りやすくなり，生産活動が活発になって，景気は回復へ向かう。

ア　d＝増える　e＝上げる　　イ　d＝増える　e＝下げる

ウ　d＝減る　e＝上げる　　エ　d＝減る　e＝下げる

8　下線⑥について，(1)，(2)に答えなさい。

(1)　1962年に，「消費者の四つの権利」を初めて明確に掲げ，諸外国の消費者行政に大きな影響を与えたアメリカ大統領を，ア～エから一つ選び，符号で書きなさい。

ア　リンカン　　イ　ウィルソン　　ウ　ケネディ　　エ　ワシントン

(2)　1994年に，消費者を保護するために，欠陥商品で消費者が被害を受けたときの企業の責任について定めた法律の名を書きなさい。

［まとめ４］　世界の貧困問題

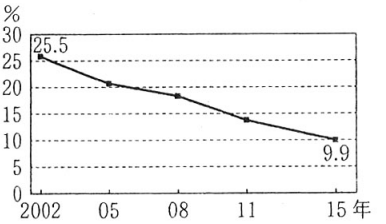

世界の貧困人口の半減などを目指すため，様々な取り組みが行われてきた。グラフ１から，2002年には，およそ［　Ⅲ　］人に一人が貧困の状態であったが，2015年には，およそ10人に一人になったことが分かる。

貧困は⑦医療サービスや教師の不足などの問題が結び付いているため，マリなど，サハラ以南のアフリカを中心に，今も貧困に苦しんでいる人が多くいる。貧困問題を解決するためには，様々な対策や援助を通じて，⑧人々が自立して生活できるようにすることが必要である。

［グラフ１］　世界の貧困率の変化

（「世界銀行資料」より作成）

9　［　Ⅲ　］に当てはまる整数を書きなさい。

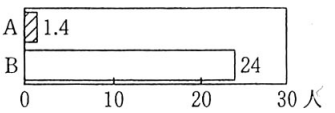

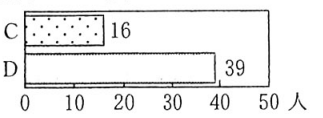

10　下線⑦について，グラフ２のA，B，グラフ３のC，Dは，日本，マリのいずれかである。マリの正しい組み合わせを，ア～エから一つ選び，符号で書きなさい。

［グラフ２］　人口１万人あたりの医師の数（2016年）

（「世界保健機関資料」より作成）

［グラフ３］　初等教育における教師一人あたりの生徒数（2016年）

（「世界銀行資料」より作成）

ア　グラフ２＝A　グラフ３＝C　　イ　グラフ２＝A　グラフ３＝D

ウ　グラフ２＝B　グラフ３＝C　　エ　グラフ２＝B　グラフ３＝D

11　下線⑧について，次の［　f　］に当てはまることがらを，「労働」，「公正」という二つの言葉を用いて，簡潔に書きなさい。

貧困問題を解決するための取り組みの一つとして，フェアトレードが注目されている。フェアトレードは，途上国の人々が生産した農産物や製品を，［　f　］で取り引きし，先進国の人々が購入することを通じて，途上国の生産者の経済的な自立を目指す運動である。

社会解答用紙

受検番号	

1

1 [ ]　2 [ ]　3 古い出来事 ⟶ 新しい出来事
⟶　⟶

4 [ ]　5 [ ]

6 (1) [ ]　(2) [ ]　7 [ ]

8 (1) [ ]　(2) 古い出来事 ⟶ 新しい出来事
⟶　⟶　9 [ ]

10 [ ]　11 [ ]

2

1 [ ]　2 [ ]　3 [ ]

4 [ ]　5 [ ]　6 [ ]

7 [ ]　8 [ ]　9 [ ] 工業地帯

10 [ ]　11 群馬県の主な産地は，千葉県に比べて

12 [ ]

3

1 古い出来事 ⟶ 新しい出来事
⟶　⟶

2 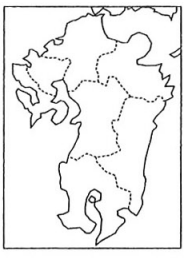

3 [ ]

4 [ ]　5 (1) [ ]　(2) [ ]

6 [ ]　7 [ ]

8 (1) [ ]　(2) [ ]　9 [ ]

10 [ ]　11 [ ]

社　会　解　答

注：ここに示した以外の細部については，学校ごとに統一すること。

問題番号	正答	配点	備考
1	1　ア	1　1　2点	1
	2　万葉集	2　2点	
	3　ア → ウ → イ	3　3点	
	4　御成敗式目（又は，貞永式目）	4　2点	
	5　ウ	5　3点	
	6　(1)　エ	6　(1)　2点	
	(2)　イ	(2)　3点	
	7　異国船打払令（又は，外国船打払令）	7　2点	
	8　(1)　大久保利通	8　(1)　3点	8　(1)　漢字のみ正答とする。
	(2)　イ → ウ → ア	(2)　3点	
	9　エ	9　2点	
	10　日本への石油の輸出を禁止	10　4点	10　正答の一例である。
	11　ウ	11　3点	
2	1　ウ	2　1　3点	2
	2　フィヨルド	2　2点	
	3　ア	3　3点	
	4　排他的経済水域（又は，経済水域）	4　2点	4　「EEZ」，「EZ」も可とする。
	5　NGO	5　2点	5　大文字のアルファベットのみ正答とする。
	6　エ	6　3点	
	7　ウ	7　3点	
	8　ア	8　3点	
	9　京浜	9　2点	
	10　水戸	10　3点	10　漢字のみ正答とする。
	11　（群馬県の主な産地は，千葉県に比べて）標高が高いため，夏でも涼しいことを生かして生産しているから。	11　4点	11　正答の一例である。
	12　イ	12　3点	
3	1　ウ → イ → ア	3　1　3点	3
	2　 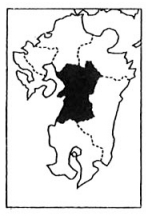	2　2点	
	3　環境基本法	3　2点	
	4　比例代表	4　3点	4　漢字のみ正答とする。
	5　(1)　エ	5　(1)　2点	5
	(2)　イ，オ	(2)　3点	(2)　全て正解で正答とする。順序は問わない。
	6　株主	6　2点	
	7　イ	7　2点	
	8　(1)　ウ	8　(1)　2点	
	(2)　製造物責任法（又は，PL法）	(2)　2点	
	9　4	9　3点	
	10　イ	10　3点	
	11　労働に見合う公正な価格	11　4点	11　正答の一例である。
		社　会　計100点	